Enigme n°5 : cycle 2

1.

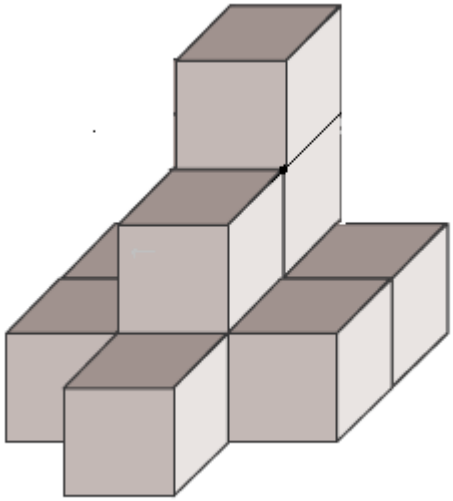

Les cubes

Combien faut-il empiler de cubes pour réaliser cette construction?
Réponse : C'est 10 cubes. On en voit 8 et 2 sont cachés

2. Les bouquets

Françoise a trois sortes de fleurs

des tulipes 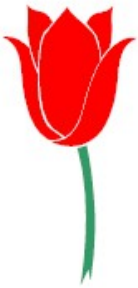

des marguerites 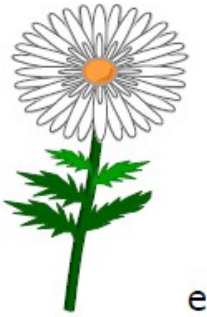

et des roses. 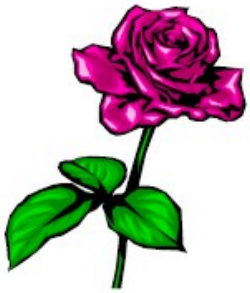

Elle veut faire des bouquets de trois fleurs

Combien de bouquets différents peut-elle faire?

Réponse : Elle peut faire 10 bouquets.

3 bouquets avec 3 fleurs identiques

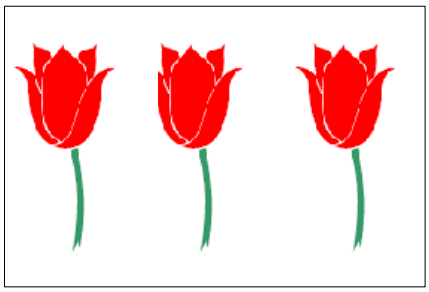

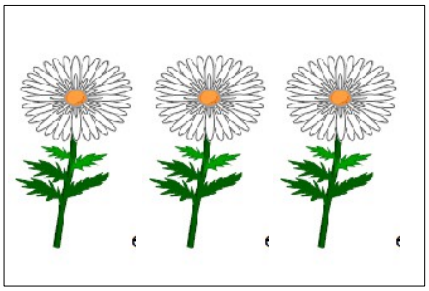

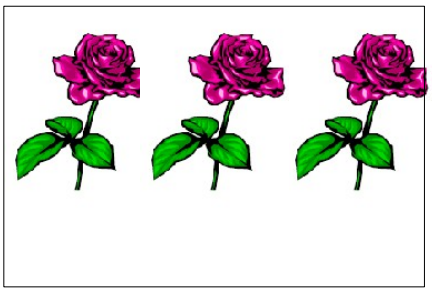

6 bouquets avec 2 fleurs identiques

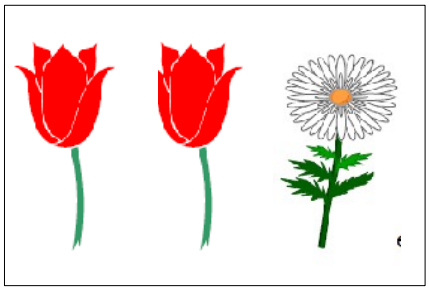

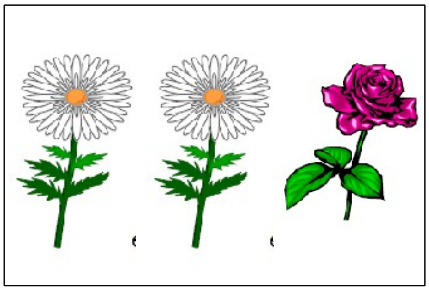

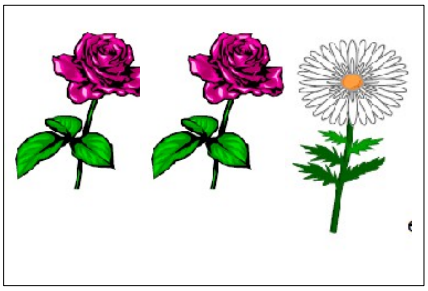

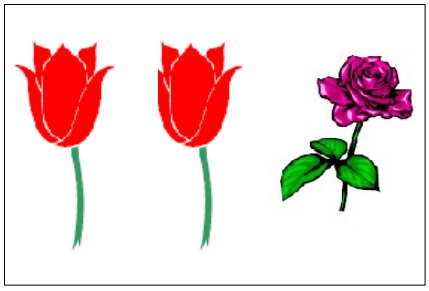

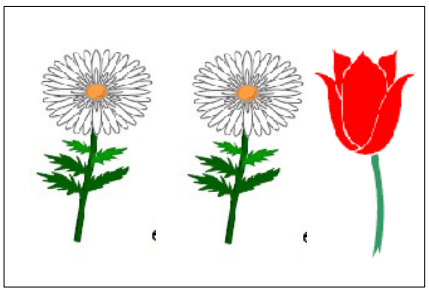

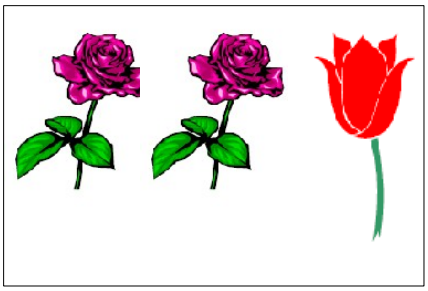

1 bouquet avec trois fleurs différentes

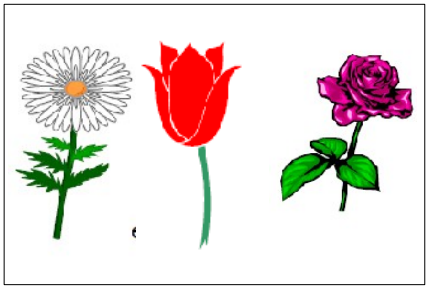