Travail sur les estimations

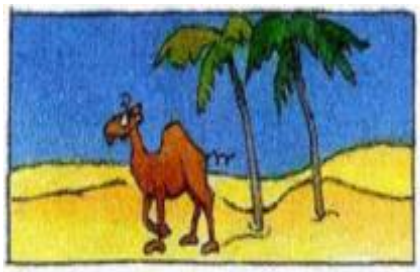

hauteur d'un palmier : 7 .....

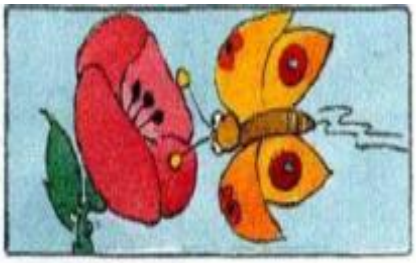

longueur d'un papillon : 3 .....

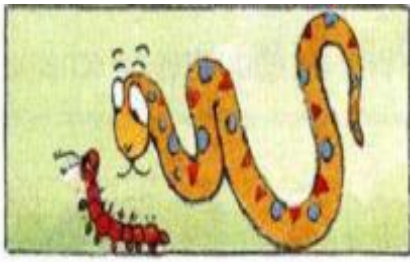

longueur d'un serpent : 80 .....

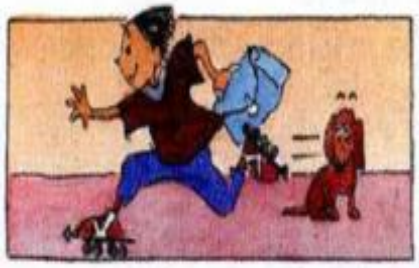

hauteur de François : 125 .....

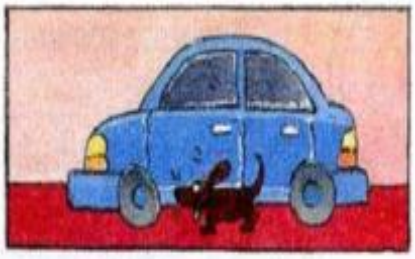

longueur d'une automobile : 4 .....

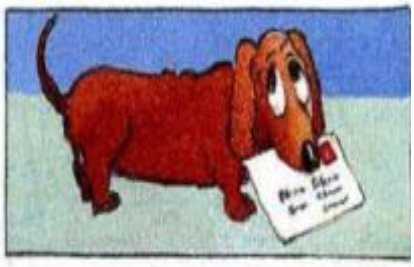

longueur d'une enveloppe : 16 .....

Image de l'objet estimé puis mesuré	Je pense que cet objet mesure...	En utilisant ma règle, cet objet mesure :
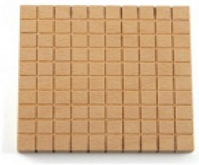	..... centimètres	..... centimètres
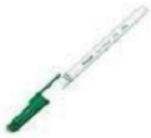	..... centimètres	..... centimètres
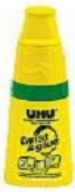	..... centimètres	..... centimètres